Старшая группа:

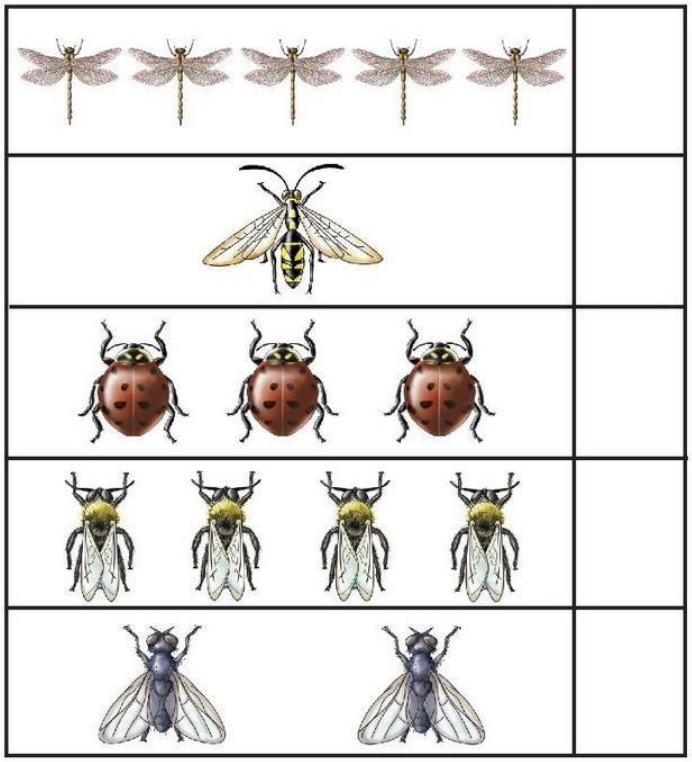

1 Задание. Счет до 5

Посчитайте насекомых

Сколько насекомых вы видите? Посчитайте количество в каждом ряду и напишите рядом число.

Задание 2.

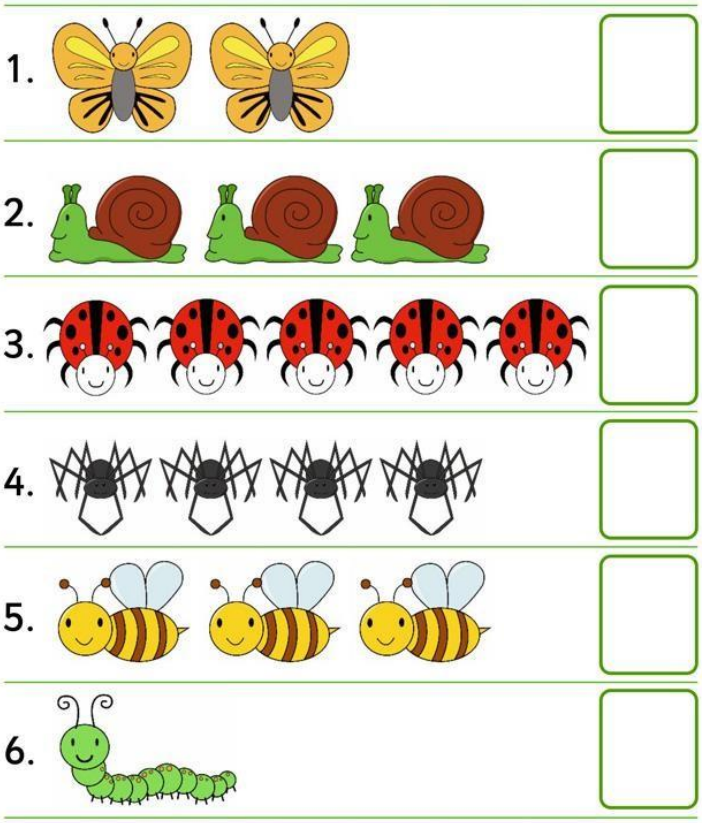

Подсчитайте и запишите количество букашек

Задание 3.

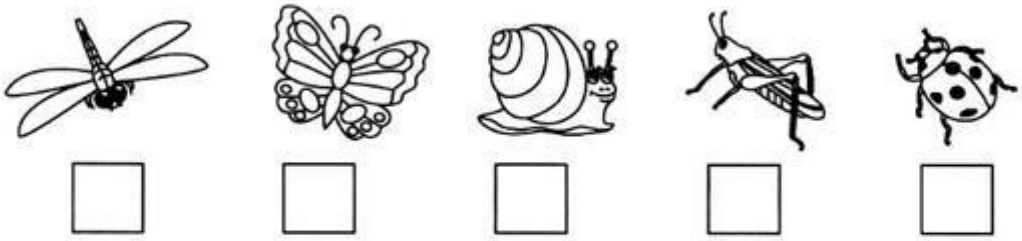

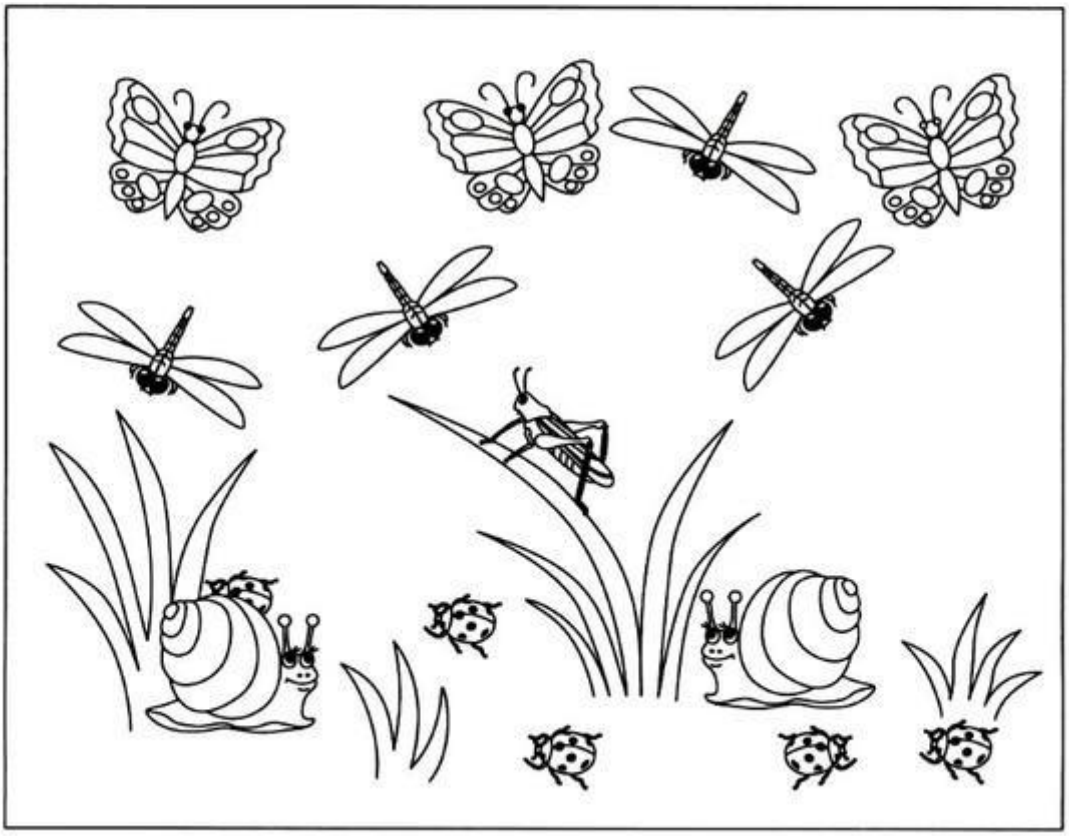

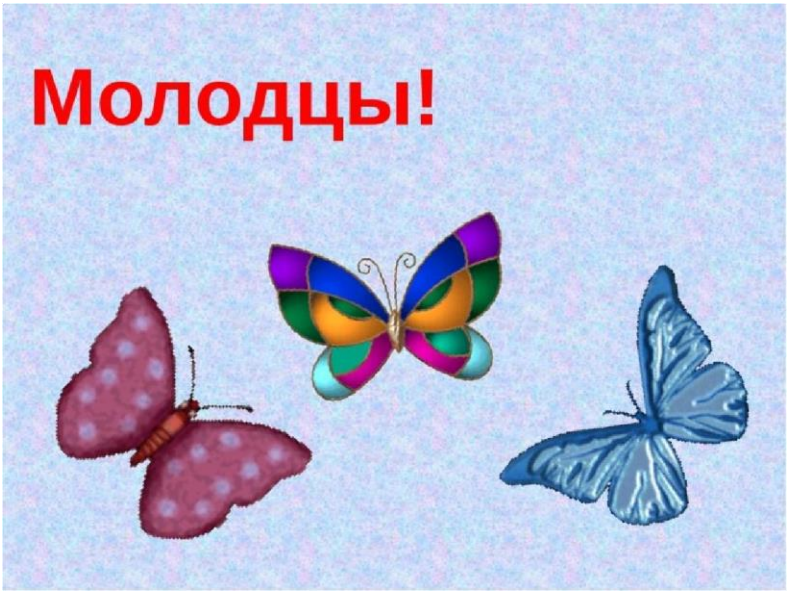

Сколько насекомых ты видишь на рисунке?
Сосчитай и напиши.